การเปรียบเทียบความยาวเป็นเมตรและเซนติเมตร

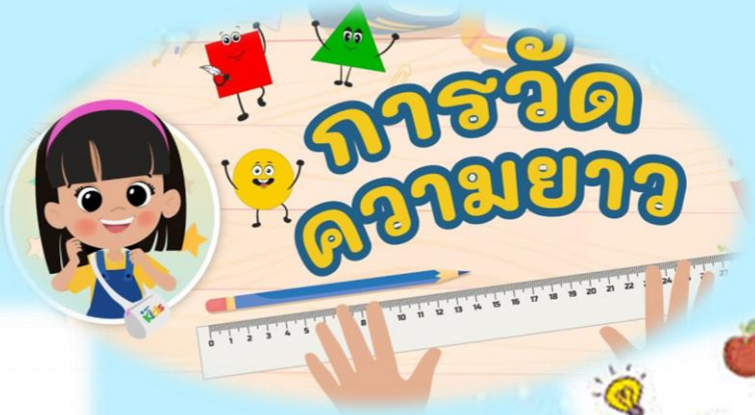

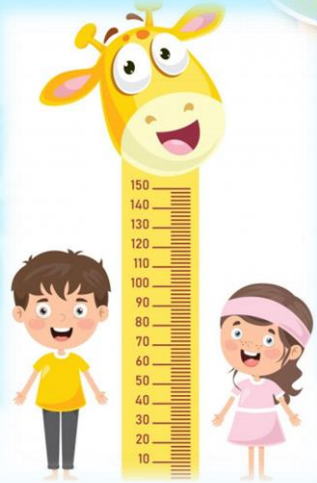

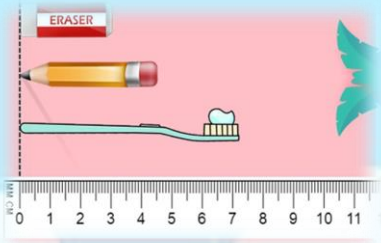

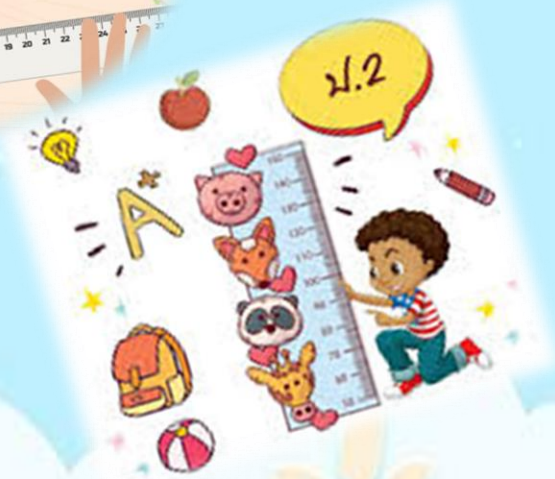

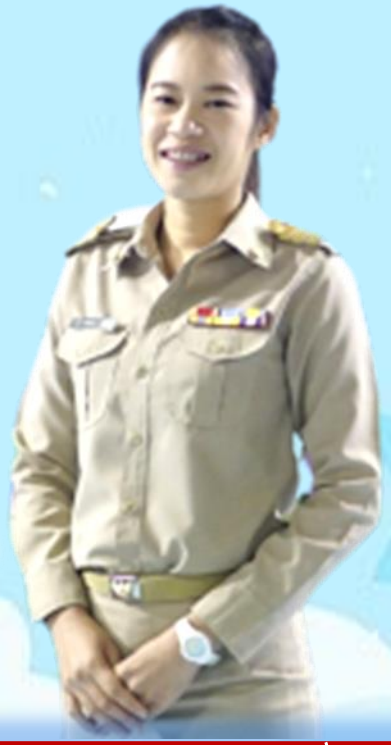

โดย ครูจันจิราภา พรหมชนะ(ครูกิ๊ก)

หน่วยที่ใช้ในการวัดความยาว

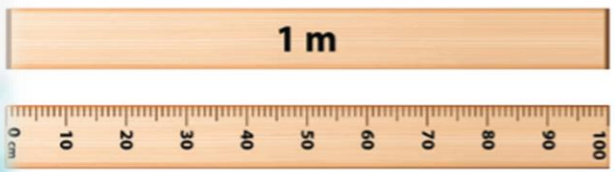

เซนติเมตร (ซม.)

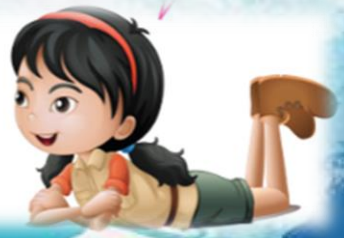

เมตร (ม.)

100 ซม. = 1 ม.

ร่วมด้วยช่วยกันตอบ

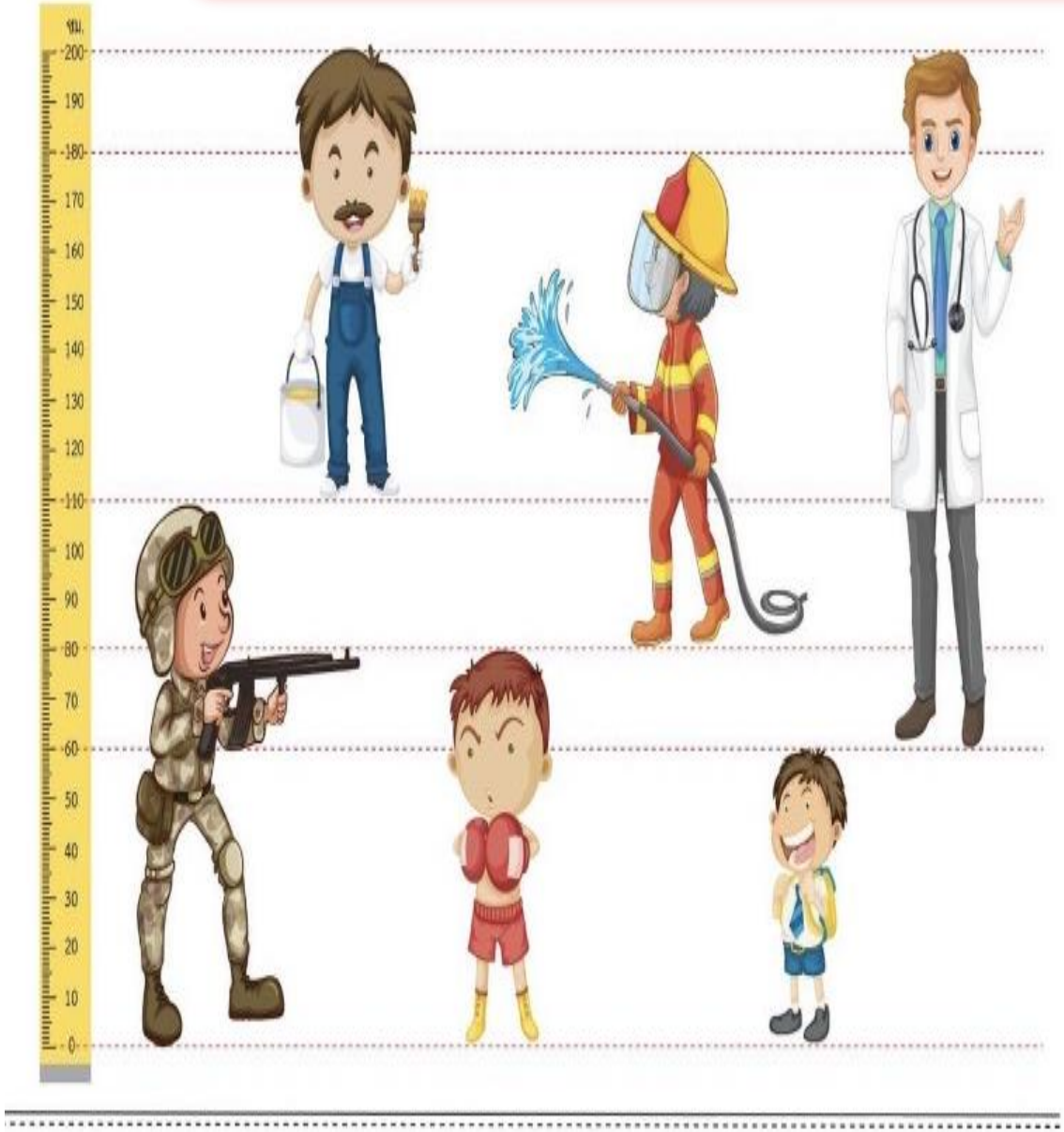

ใครสูงที่สุด

ใครเตี้ยที่สุด

ใครมีความสูง
ไม่ถึง 1 เมตร

ร่วมด้วยช่วยกันตอบ

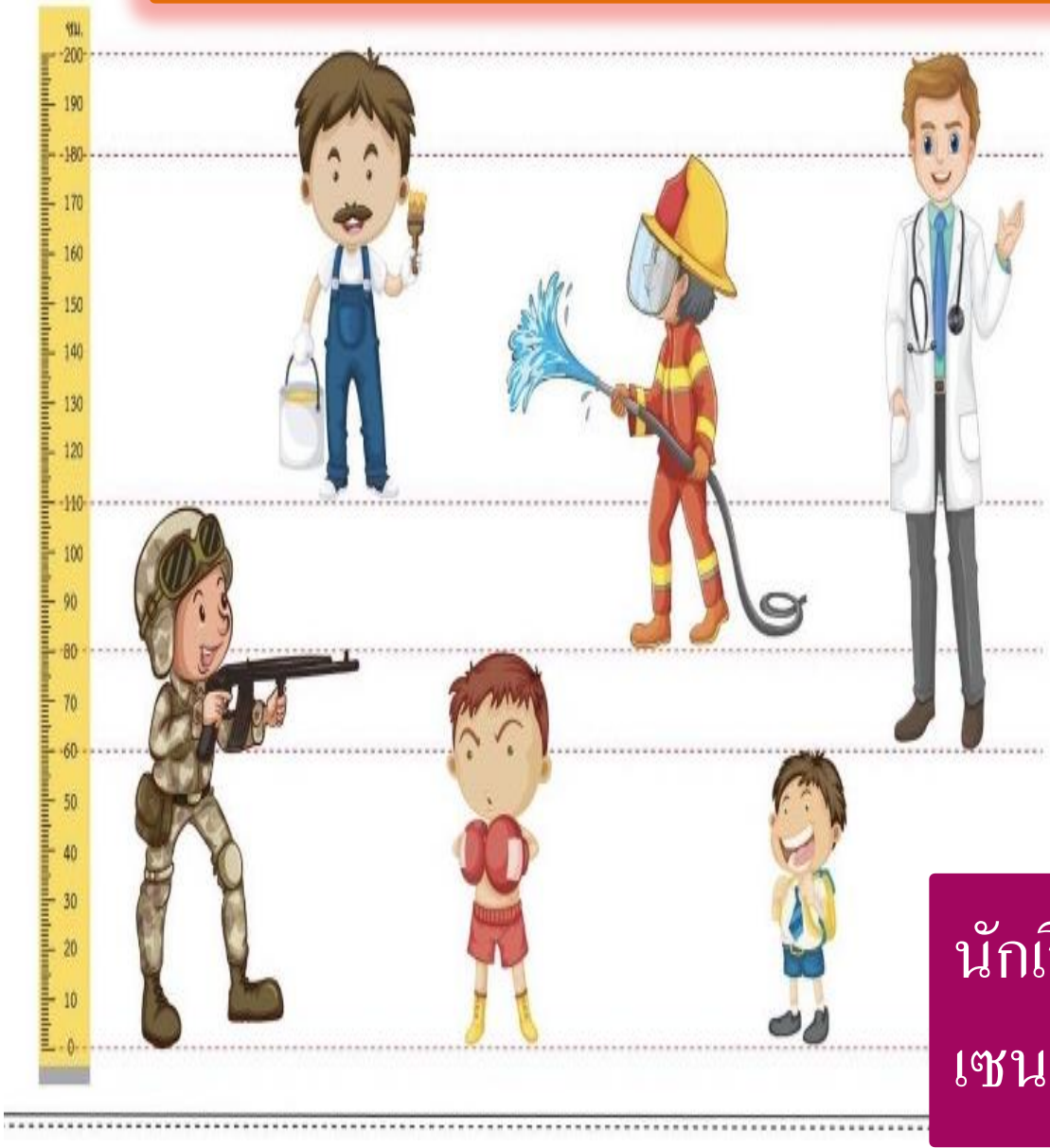

ใครมีความสูง 1 เมตร 40 เซนติเมตร

ใครมีความสูง 1 เมตร 40 เซนติเมตร

ช่างทาสีสูง.....

นักมวย.....เซนติเมตร

นักเรียนสูง.....หมอ.....เซนติเมตร