พื้นที่
สี่เหลี่ยม

สี่เหลี่ยมจัตุรัส

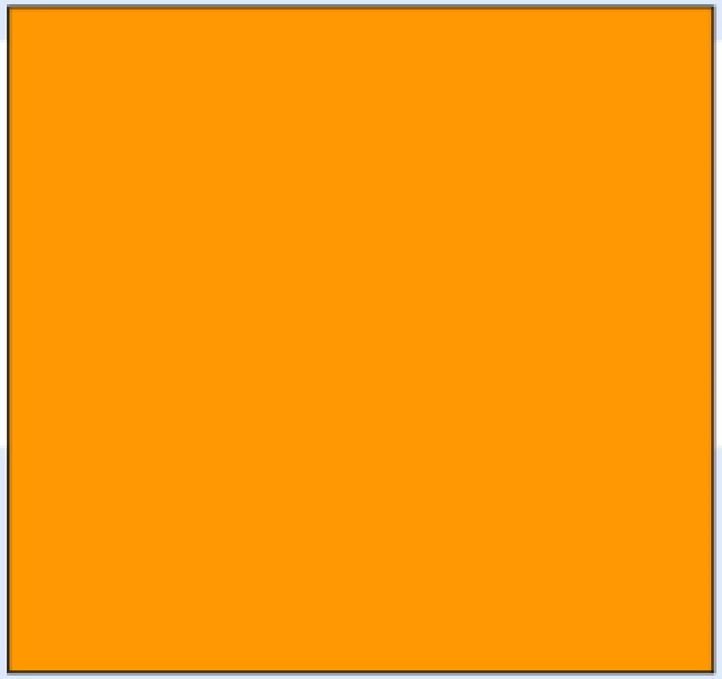

สี่เหลี่ยมจัตุรัส = ด้านxด้าน

สี่เหลี่ยมจัตุรัส

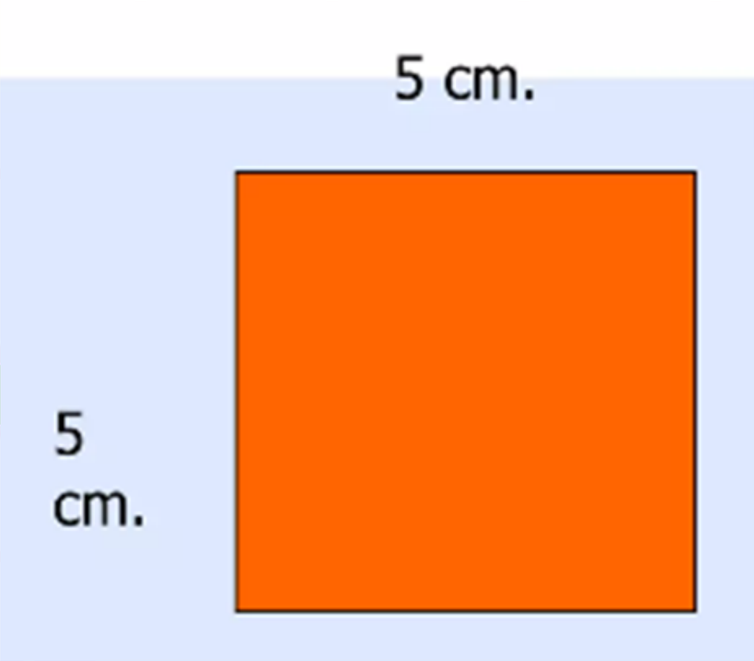

พื้นที่ = ด้าน × ด้าน

= 5 × 5

= 25 ตร.ซม.

สี่เหลี่ยมผืนผ้า

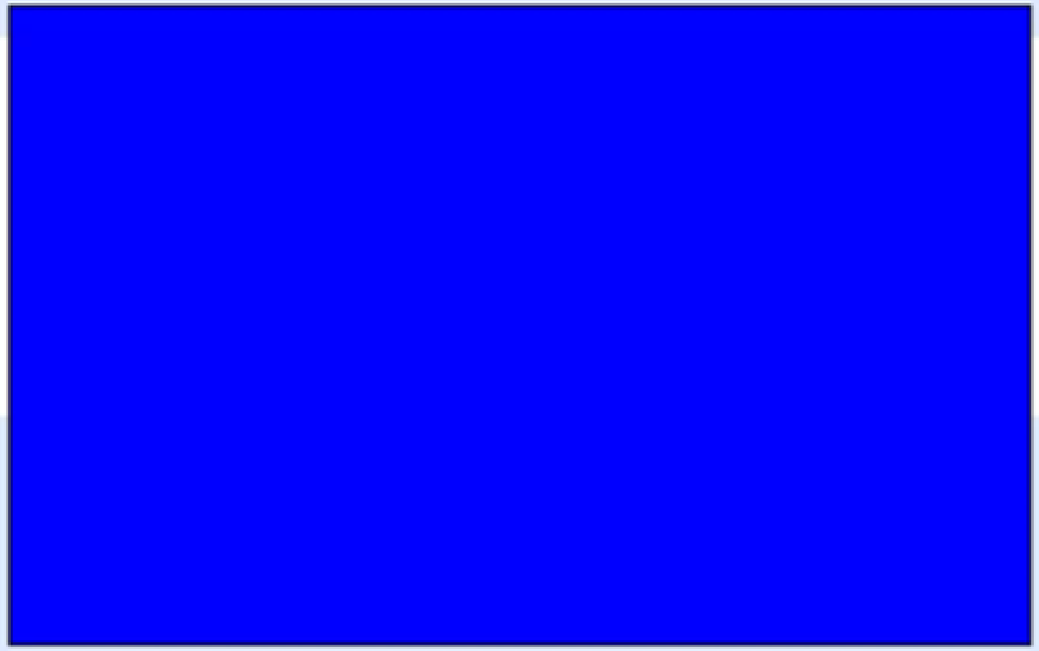

สี่เหลี่ยมผืนผ้า = กว้าง x ยาว

สี่เหลี่ยมผืนผ้า

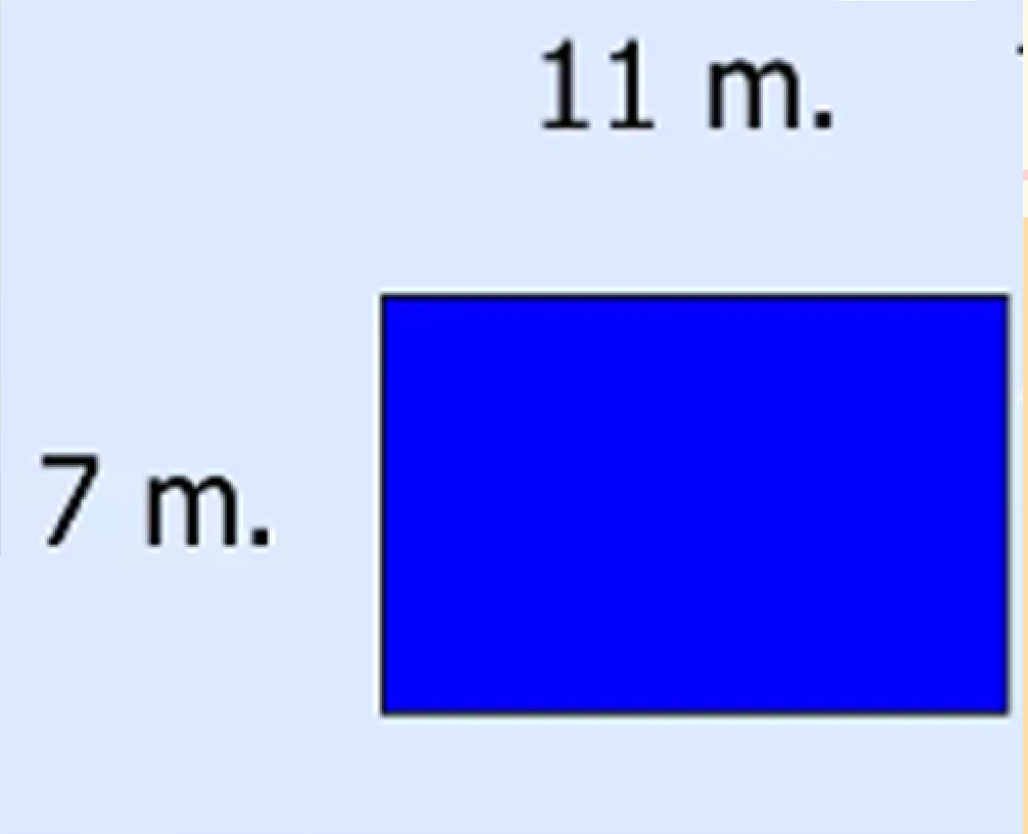

พื้นที่ = กว้าง x ยาว

= 7 x 11

= 77 ตร.ม.

สี่เหลี่ยมขนมเปียกปูน

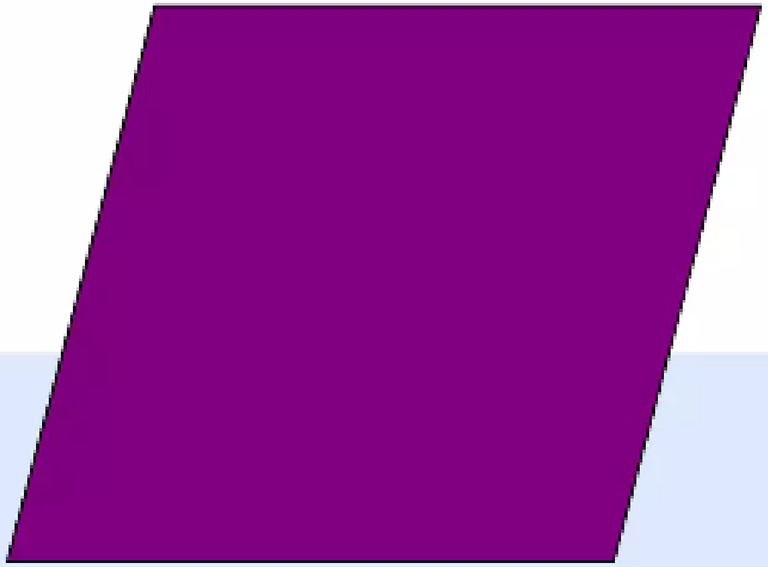

สี่เหลี่ยมขนมเปียกปูน = ความยาวของฐานxความสูง

สี่เหลี่ยมขนมเปียกปูน

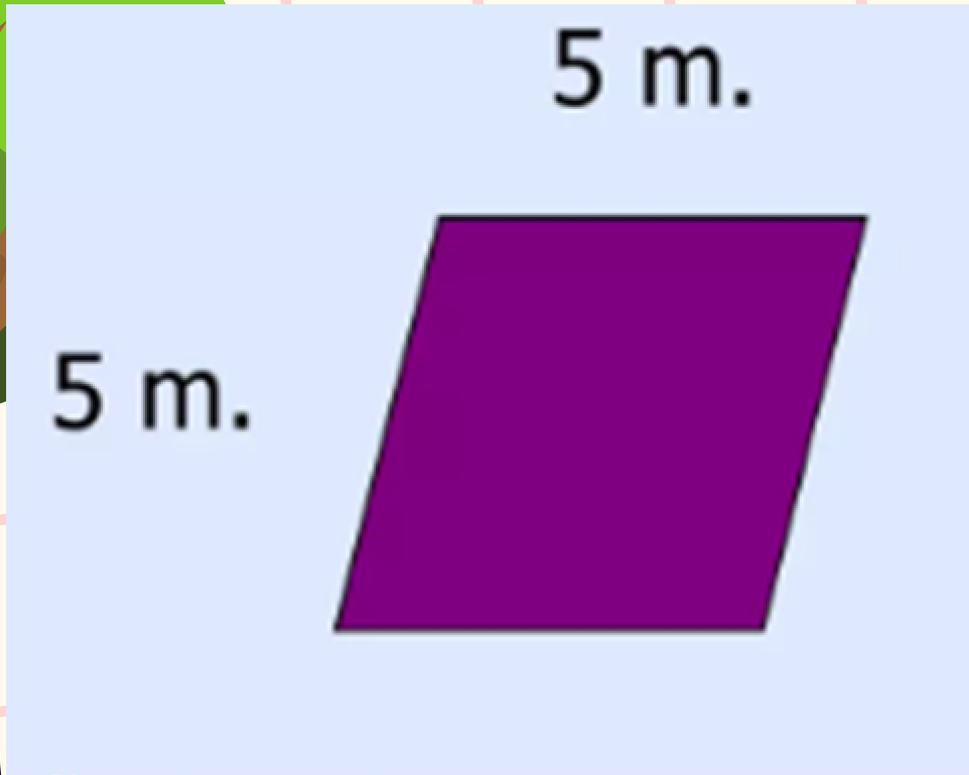

พื้นที่ = กว้าง x ยาว

= 7 x 11

= 77 ตร.ม.

Thank you
so much!